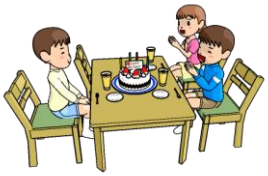

チョコレートケーキをたべよう！

月　　日　　曜日　　なまえ

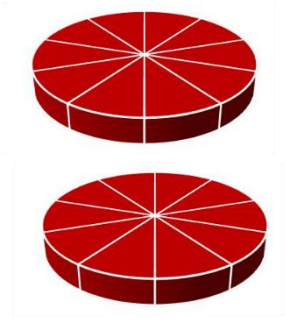 20	ー	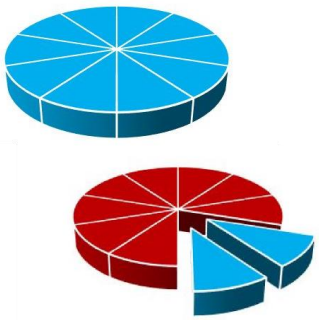 12	＝	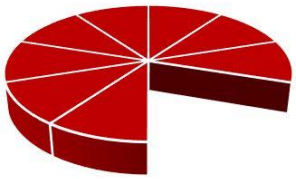 こ
チョコレートケーキが 20 こ　あります。		12 こ　たべました。		のこりは　なんこ？

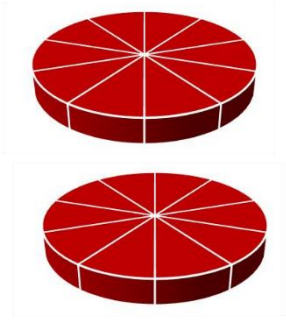 20	ー	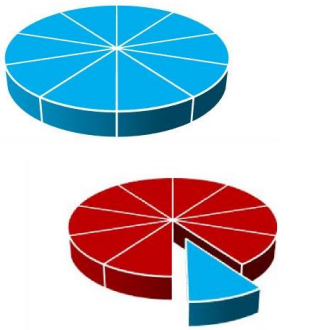 11	＝	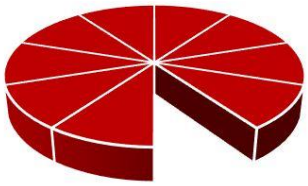 こ
チョコレートケーキが 20 こ　あります。		11 こ　たべました。		のこりは　なんこ？

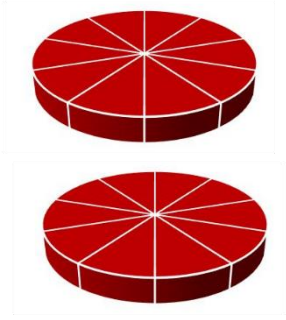 20	ー	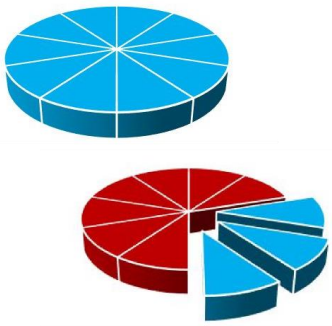 13	＝	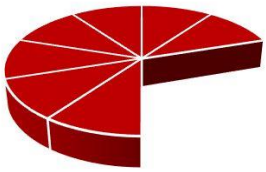 こ
チョコレートケーキが 20 こ　あります。		13 こ　たべました。		のこりは　なんこ？

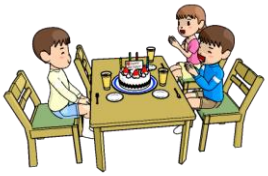

チョコレートケーキをたべよう！

月　　日　　曜日　　なまえ

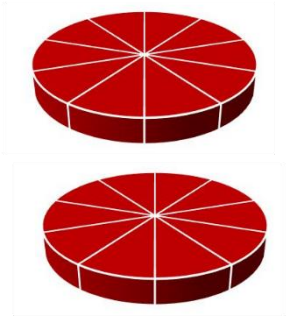 20	ー	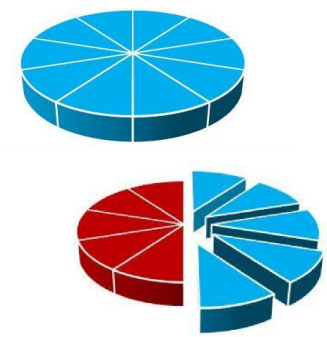 15	＝	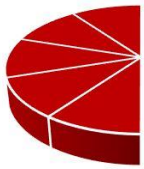 こ
チョコレートケーキ が 20 こ　あります。		15 こ　たべました。		のこりは　なんこ？

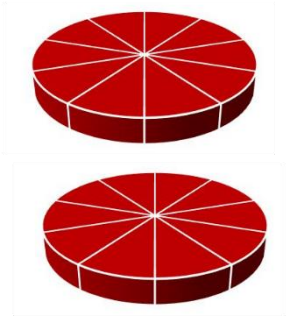 20	ー	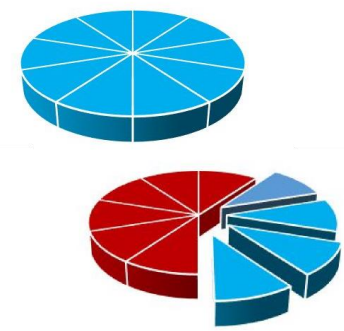 14	＝	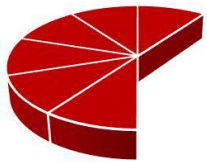 こ
チョコレートケーキ が 20 こ　あります。		14 こ　たべました。		のこりは　なんこ？

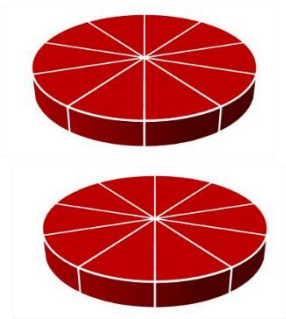 20	ー	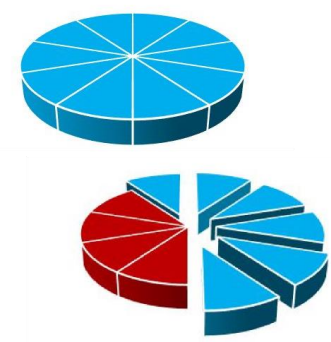 16	＝	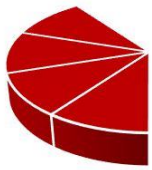 こ
チョコレートケーキ が 20 こ　あります。		16 こ　たべました。		のこりは　なんこ？

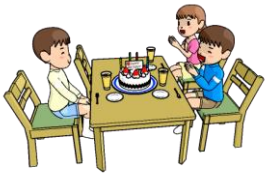

チョコレートケーキをたべよう！

月　　日　　曜日　　なまえ

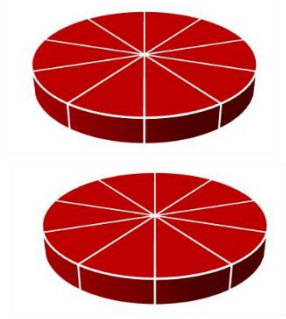 20	ー	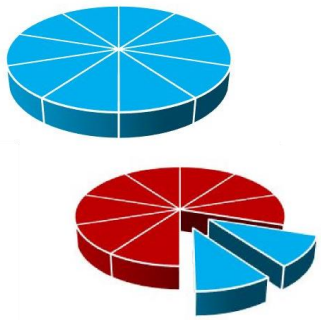 12	＝	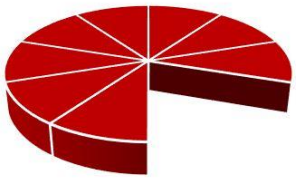 こ
チョコレートケーキ が 20 こ　あります。		12 こ　たべました。		のこりは　なんこ？

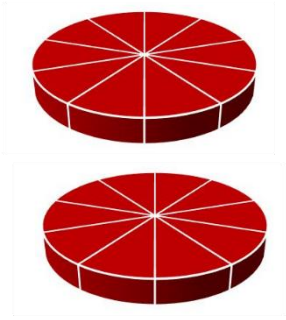 20	ー	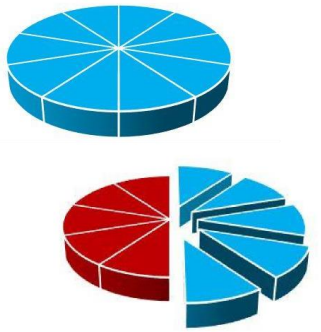 15	＝	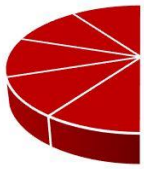 こ
チョコレートケーキ が 20 こ　あります。		15 こ　たべました。		のこりは　なんこ？

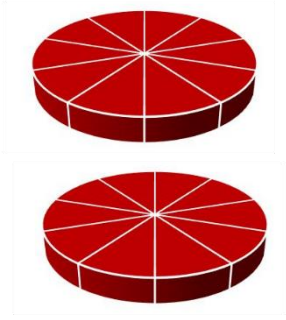 20	ー	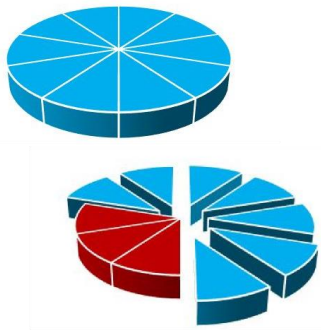 17	＝	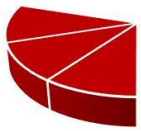 こ
チョコレートケーキ が 20 こ　あります。		17 こ　たべました。		のこりは　なんこ？

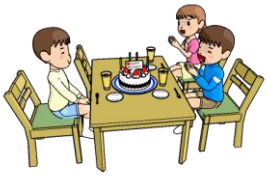

チョコレートケーキをたべよう！

月　　日　　曜日　　なまえ

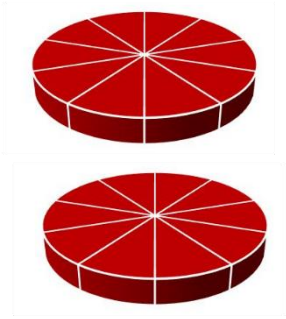 20	ー	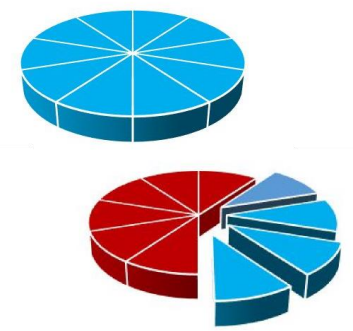 14	＝	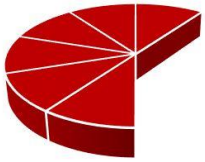 こ
チョコレートケーキ が 20 こ　あります。		14 こ　たべました。		のこりは　なんこ？

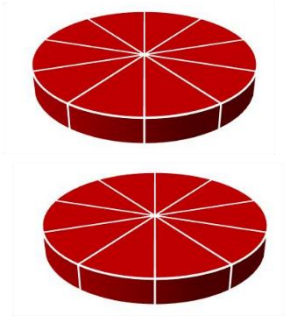 20	ー	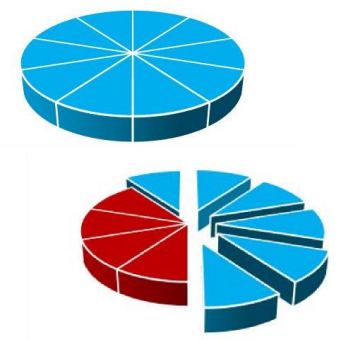 16	＝	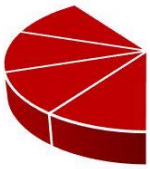 こ
チョコレートケーキ が 20 こ　あります。		16 こ　たべました。		のこりは　なんこ？

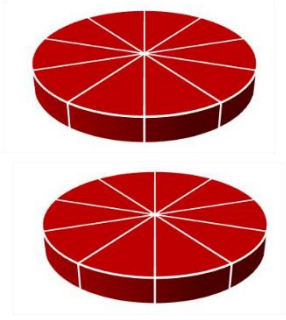 20	ー	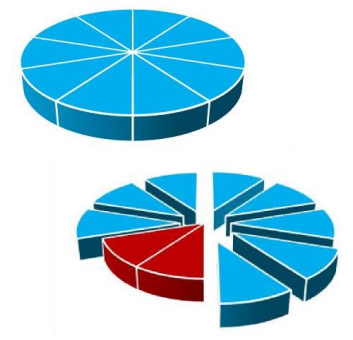 18	＝	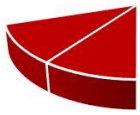 こ
チョコレートケーキ が 20 こ　あります。		18 こ　たべました。		のこりは　なんこ？

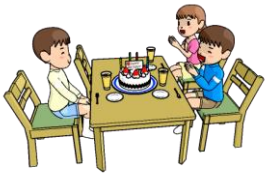

チョコレートケーキをたべよう！

月　　日　　曜日　　なまえ

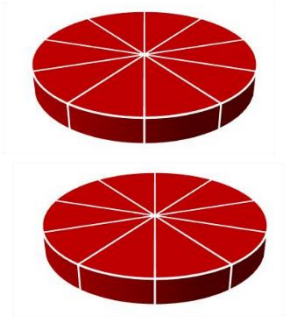 20	ー	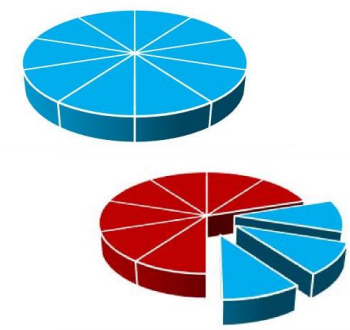 13	＝	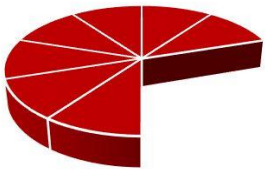 こ
チョコレートケーキ が 20 こ　あります。		13 こ　たべました。		のこりは　なんこ？

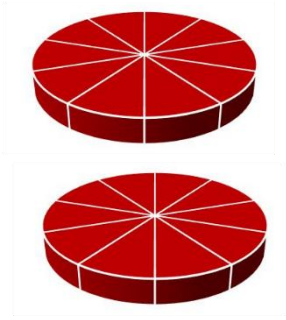 20	ー	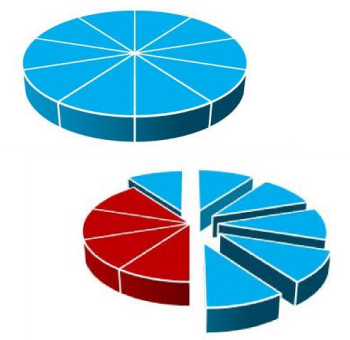 16	＝	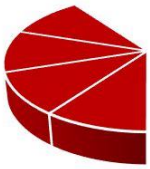 こ
チョコレートケーキ が 20 こ　あります。		16 こ　たべました。		のこりは　なんこ？

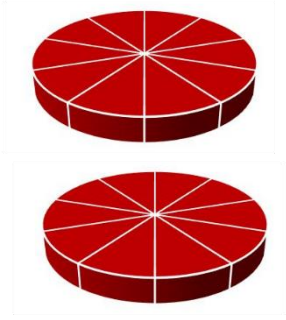 20	ー	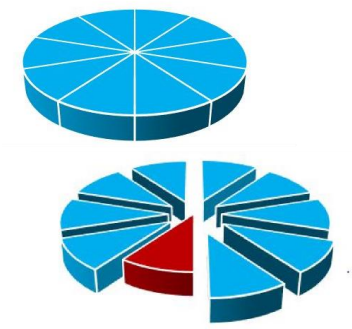 19	＝	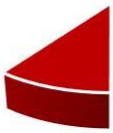 こ
チョコレートケーキ が 20 こ　あります。		19 こ　たべました。		のこりは　なんこ？